Place for Rational & Educational Motivations!!

Series HRK/1

SET-1

कोड नं.
Code No. **31/1/1**

रोल नं.
Roll No.

परीक्षार्थी कोड को उत्तर-पुस्तिका के मुख-पृष्ठ पर अवश्य लिखें।
Candidates must write the Code on the title page of the answer-book.

- कृपया जाँच कर लें कि इस प्रश्न-पत्र में मुद्रित पृष्ठ **24** हैं।
- प्रश्न-पत्र में दाहिने हाथ की ओर दिए गए कोड नम्बर को छात्र उत्तर-पुस्तिका के मुख-पृष्ठ पर लिखें।
- कृपया जाँच कर लें कि इस प्रश्न-पत्र में **36** प्रश्न हैं।
- **कृपया प्रश्न का उत्तर लिखना शुरू करने से पहले, प्रश्न का क्रमांक अवश्य लिखें।**
- इस प्रश्न-पत्र को पढ़ने के लिए 15 मिनट का समय दिया गया है। प्रश्न-पत्र का वितरण पूर्वाह्न में 10.15 बजे किया जाएगा। 10.15 बजे से 10.30 बजे तक छात्र केवल प्रश्न-पत्र को पढ़ेंगे और इस अवधि के दौरान वे उत्तर-पुस्तिका पर कोई उत्तर नहीं लिखेंगे।
- Please check that this question paper contains **24** printed pages.
- Code number given on the right hand side of the question paper should be written on the title page of the answer-book by the candidate.
- Please check that this question paper contains **36** questions.
- **Please write down the Serial Number of the question before attempting it.**
- 15 minute time has been allotted to read this question paper. The question paper will be distributed at 10.15 a.m. From 10.15 a.m. to 10.30 a.m., the students will read the question paper only and will not write any answer on the answer-book during this period.

संकलित परीक्षा - II
SUMMATIVE ASSESSMENT - II
विज्ञान
SCIENCE

निर्धारित समय : 3 घण्टे] *[अधिकतम अंक : 90*

Time allowed : 3 hours] *[Maximum marks : 90*

[P.T.O.

Schedule a Tutoring Session today!
Call Now: 91729 66488
www.premacademy.com

सामान्य निर्देश:

(i) *इस प्रश्न-पत्र को **दो** भागों, **भाग-अ** और **भाग-ब,** में बाँटा गया है। आपको दोनों भागों के प्रश्नों के उत्तर लिखने हैं।*

(ii) *सभी प्रश्न **अनिवार्य** हैं।*

(iii) *पूरे प्रश्न-पत्र में किसी प्रश्न में कोई चयन प्राप्त नहीं है।*

(iv) *आपको **भाग अ** और **भाग ब** के सभी प्रश्नों के उत्तर पृथक-पृथक भाग के आधार पर लिखने हैं।*

(v) ***भाग अ** के प्रश्न संख्या **1** से **3** के प्रश्न एक-एक अंक के हैं। इनके उत्तर **एक शब्द** अथवा **एक वाक्य** में दें।*

(vi) ***भाग अ** के प्रश्न संख्या **4** से **6** के प्रश्न दो-दो अंकों के हैं। इनके उत्तर लगभग **30** शब्दों में देने हैं।*

(vii) ***भाग अ** के प्रश्न संख्या **7** से **18** के प्रश्न तीन-तीन अंकों के हैं। इनके उत्तर लगभग **50** शब्दों में देने हैं।*

(viii) ***भाग अ** के प्रश्न संख्या **19** से **24** के प्रश्न पाँच-पाँच अंकों के हैं। इनके उत्तर लगभग **70** शब्दों में देने हैं।*

(ix) ***भाग ब** के प्रश्न संख्या **25** से **33** के प्रश्न प्रयोगात्मक कौशल पर आधारित बहुविकल्पी प्रश्न हैं। प्रत्येक प्रश्न एक अंक का है। दिए गये चार विकल्पों में से आपको केवल एक सबसे उपयुक्त विकल्प चुनना है।*

(x) ***भाग ब** के प्रश्न संख्या **34** से **36** के प्रश्न प्रयोगात्मक कौशल पर आधारित दो-दो अंकों के प्रश्न हैं। इनके उत्तर संक्षिप्त में देने हैं।*

Schedule a Tutoring Session today!
Call Now: 91729 66488
www.premacademy.com

General Instructions :

*(i) The question paper comprises **two** sections, **A** and **B**. You are to attempt both the sections.*

*(ii) All questions are **compulsory**.*

(iii) There is no choice in any of the questions.

(iv) All questions of Section A and all questions of Section B are to be attempted separately.

*(v) Question numbers **1** to **3** in Section A are one-mark questions. These are to be answered in one word or in one sentence.*

*(vi) Question numbers **4** to **6** in Section A are two-marks questions. These are to be answered in about **30** words each.*

*(vii) Question numbers **7** to **18** in Section A are three-marks questions. These are to be answered in about **50** words each.*

*(viii) Question numbers **19** to **24** in Section A are five-marks questions. These are to be answered in about **70** words each.*

*(ix) Question numbers **25** to **33** in Section B are multiple choice questions based on practical skills. Each question is a one-mark question. You are to select one most appropriate response out of the four provided to you.*

*(x) Question numbers **34** to **36** in Section B are two-marks questions based on practical skills. These are to be answered in brief.*

Schedule a Tutoring Session today!
Call Now: 91729 66488
www.premacademy.com

भाग–अ

SECTION-A

1. उस समजातीय श्रेणी के पहले दो सदस्यों के अणु–सूत्र लिखिए जिसका प्रकार्यात्मक समूह –Cl है। 1

Write the molecular formula of first two members of homologous series having functional group –Cl.

2. अनुकूल परिस्थितियों में *स्पाइरोगाइरा* के जनन की विधि का नाम लिखिए। यह विधि लैंगिक है अथवा अलैंगिक? 1

Name the method by which *spirogyra* reproduces under favourable conditions. Is this method sexual or asexual ?

3. पारितंत्र किसे कहते हैं? 1

What is an ecosystem ?

4. कोई बिम्ब 15 cm फोकस दूरी के उत्तल दर्पण के सामने 30 cm दूरी पर स्थित है। दर्पण द्वारा बने प्रतिबिम्ब के चार अभिलक्षणों का उल्लेख कीजिए। 2

An object is placed at a distance of 30 cm in front of a convex mirror of focal length 15 cm. Write four characteristics of the image formed by the mirror.

5. संपोषित प्रबन्धन क्या है? पुनःउपयोग को पुनःचक्रण की तुलना में बेहतर क्यों माना जाता है? 2

Schedule a Tutoring Session today!
Call Now: 91729 66488
www.premacademy.com

What is sustainable management ? Why is reuse considered better in comparison to recycle ?

6. वन एवं वन्य जीवन संसाधनों का प्रबन्धन अत्यधिक चुनौतीपूर्ण कार्य है। क्यों ? कोई दो कारण दीजिए। 2

Management of forest and wild life resources is a very challenging task. Why ? Give any two reasons.

7. दो कार्बन यौगिकों X और Y के अणु सूत्र क्रमशः C_4H_8 और C_5H_{12} हैं। इनमें से किसकी संकलन अभिक्रिया दर्शाने की अधिक संभावना हो सकती है ? अपने उत्तर की पुष्टि कीजिए। इस प्रकरण में संकलन अभिक्रिया की प्रक्रिया की व्याख्या के लिए रासायनिक समीकरण भी दीजिए। 3

Two carbon compounds X and Y have the molecular formula C_4H_8 and C_5H_{12} respectively. Which one of these is most likely to show addition reaction ? Justify your answer. Also give the chemical equation to explain the process of addition reaction in this case.

8. नीचे दिये गए रासायनिक समीकरणों को पूरा कीजिए : 3

(i) $CH_3COOC_2H_5 + NaOH \longrightarrow$

(ii) $CH_3COOH + NaOH \longrightarrow$

(iii) $C_2H_5OH + CH_3COOH \xrightarrow{\text{सांद्र } H_2SO_4}$

Schedule a Tutoring Session today!
Call Now: 91729 66488
www.premacademy.com

Complete the following chemical equations :

(i) $CH_3COOC_2H_5 + NaOH \longrightarrow$

(ii) $CH_3COOH + NaOH \longrightarrow$

(iii) $C_2H_5OH + CH_3COOH \xrightarrow{\text{Conc. } H_2SO_4}$

9. आधुनिक आवर्त सारणी के ऊर्ध्व स्तम्भों और क्षैतिज पंक्तियों के नाम लिखिए। किसी ऊर्ध्व स्तम्भ में ऊपर से नीचे जाने पर तत्वों के धात्विक अभिलक्षण में क्या परिवर्तन होता है? किसी क्षैतिज पंक्ति में बायीं ओर से दायीं ओर जाने पर परमाणु त्रिज्या के साइज़ में क्या परिवर्तन होता है? उपरोक्त दोनों प्रकरणों के उत्तरों के पक्ष में कारण दीजिए। 3

Write the names given to the vertical columns and horizontal rows in the Modern Periodic Table. How does the metallic character of elements vary on moving down a vertical column ? How does the size of atomic radius vary on moving left to right in a horizontal row ? Give reason in support of your answer in the above two cases.

10. कोई तत्व P (परमाणु संख्या 20) किसी अन्य तत्व Q (परमाणु संख्या 17) से अभिक्रिया करके कोई यौगिक बनाता है। नीचे दिए गए प्रश्नों का कारण सहित उत्तर दीजिए :

आधुनिक आवर्त सारणी में P और Q की स्थितियाँ, तथा P और Q की अभिक्रिया द्वारा बने यौगिक का अणु-सूत्र लिखिए। 3

Schedule a Tutoring Session today!
Call Now: 91729 66488
www.premacademy.com

An element P (atomic number 20) reacts with an element Q (atomic number 17) to form a compound. Answer the following questions giving reason :

Write the position of P and Q in the Modern Periodic Table and the molecular formula of the compound formed when P reacts with Q.

11. क्या होता है, जब : 3

(a) संयोग से कोई *प्लैनेरिया* कई भागों में कट जाता है ?

(b) *ब्रायोफिलम* की पत्ती गीली मृदा पर गिर जाती है ?

(c) परिपक्व होकर *राइजोपस* की बीजाणुधानी (स्पोरैंजिया) फट जाती है ?

What happens when :

(a) Accidently, *Planaria* gets cut into many pieces ?

(b) *Bryophyllum* leaf falls on the wet soil ?

(c) On maturation sporangia of *Rhizopus* bursts ?

12. लैंगिक जनन की मूल आवश्यकता का उल्लेख कीजिए। प्रकृति में इस प्रकार के जनन का महत्व लिखिए। 3

State the basic requirement for sexual reproduction ? Write the importance of such reproductions in nature.

Schedule a Tutoring Session today!
Call Now: 91729 66488
www.premacademy.com

13. गर्भाशय में होने वाले परिवर्तनों का उल्लेख कीजिए जब : 3

(a) भ्रूण स्थापित (आरोपित) हो जाता है।

(b) मादा युग्मक / अण्ड का निषेचन नहीं होता।

State the changes that take place in the uterus when :

(a) Implantation of embryo has occurred.

(b) Female gamete / egg is not fertilised.

14. प्रत्येक का एक-एक उदाहरण देते हुए उपार्जित और आनुवंशिक लक्षणों के बीच तालिका के रूप में विभेदन कीजिए। 3

Distinguish between the acquired traits and the inherited traits in tabular form, giving one example for each.

15. किसी उदाहरण की सहायता से व्याख्या कीजिए कि निम्नलिखित में से प्रत्येक किस प्रकार जीवों के विकास के पक्ष में प्रमाण प्रस्तुत करता है : 3

(a) समजात अंग

(b) समरूप (समवृत्ति) अंग

(c) जीवाश्म

Explain with the help of an example each, how the following provide evidences in favour of evolution :

(a) Homologous organs

(b) Analogous organs

(c) Fossils

Schedule a Tutoring Session today!
Call Now: 91729 66488
www.premacademy.com

16. कोई 4 cm ऊँचाई का बिम्ब किसी 10 cm फोकस दूरी के अवतल दर्पण के सामने 15 cm दूरी पर स्थित है। दर्पण से किसी पर्दे को कितनी दूरी पर रखा जाए कि उस पर बिम्ब का स्पष्ट प्रतिबिम्ब प्राप्त हो? प्रतिबिम्ब की ऊँचाई भी परिकलित कीजिए। 3

An object 4 cm in height, is placed at 15 cm in front of a concave mirror of focal length 10 cm. At what distance from the mirror should a screen be placed to obtain a sharp image of the object. Calculate the height of the image.

17. पक्ष्माभी पेशियों के धीरे-धीरे दुर्बल होने तथा क्रिस्टलीय लेंस के लचीलेपन में कमी आने के कारण कोई दृष्टि-दोष उत्पन्न हो जाता है। इस दृष्टि-दोष का नाम लिखिए। इस प्रकार के व्यक्तियों को दृष्टि में सुधार के लिए आवश्यक लेंस के प्रकार का नाम लिखिए। इस लेंस की संरचना और कार्य की व्याख्या कीजिए। 3

Due to gradual weakening of ciliary muscles and diminishing flexibility of the eye lens a certain defect of vision arises. Write the name of this defect. Name the type of lens required by such persons to improve the vision. Explain the structure and function of such a lens.

Schedule a Tutoring Session today!
Call Now: 91729 66488
www.premacademy.com

18. आपको 'पर्यावरण दिवस' पर विद्यालय की प्रातःकालीन सभा में ''ओज़ोन परत और उसका संरक्षण'' विषय पर बोलने के लिए चुना गया है। 3

(a) पर्यावरण के बचाव के लिए ओज़ोन परत की सुरक्षा क्यों की जानी चाहिए ?

(b) ऐसे किन्हीं दो उपायों की सूची बनाइए जिनके विषय में बलपूर्वक आग्रह करके आप अपने मित्रों में जागरूकता उत्पन्न करेंगे और जो पर्यावरण के साथ-साथ ओज़ोन परत के संरक्षण में भी सहायक होंगे।

You have been selected to talk on "ozone layer and its protection" in the school assembly on 'Environment Day.'

(a) Why should ozone layer be protected to save the environment ?

(b) List any two ways that you would stress in your talk to bring in awareness amongst your fellow friends that would also help in protection of ozone layer as well as the environment.

19. साबुन और अपमार्जक दोनों ही लवणों के प्रकार हैं। इन दोनों में अन्तर लिखिए। साबुन की सफाई प्रक्रिया की क्रिया विधि लिखिए। साबुन कठोर जल के साथ झाग क्यों नहीं बनाते ? साबुनों के स्थान पर डिटरजेन्टों का उपयोग करने के कारण उत्पन्न होने वाली किन्हीं दो समस्याओं का उल्लेख कीजिए। 5

Soaps and detergents are both types of salts. State the difference between the two. Write the mechanism of the cleansing action of soaps. Why do soaps not form lather (foam) with hard water ? Mention any two problems that arise due to the use of detergents instead of soaps.

Schedule a Tutoring Session today!
Call Now: 91729 66488
www.premacademy.com

Place for Rational & Educational Motivations!!

20. (a) मानव नरों के उस अंग का नाम लिखिए जो शुक्राणुओं के निर्माण के साथ-साथ एक हॉर्मोन का स्रवण भी करता है। इसके द्वारा स्रावित हॉर्मोन का नाम और कार्य लिखिए।

(b) मानव मादा जनन तंत्र के उन भागों का नाम लिखिए जहाँ निषेचन होता है।

(c) व्याख्या कीजिए कि माता के शरीर के भीतर विकसित होते भ्रूण का पोषण किस प्रकार होता है। 5

(a) Name the organ that produces sperms as well as secretes a hormone in human males. Name the hormone it secretes and write its functions.

(b) Name the parts of the human female reproductive system where fertilisation occurs.

(c) Explain how the developing embryo gets nourishment inside the mother's body.

21. मेंडल के प्रयोगों द्वारा यह किस प्रकार ज्ञात हुआ कि 5

(a) लक्षण प्रभावी अथवा अप्रभावी होते हैं ?

(b) दो लक्षणों का वंशानुगत होना एक-दूसरे से स्वतंत्र होता है ?

How do Mendel's experiments show that

(a) traits may be dominant or recessive ?

(b) inheritance of two traits is independent of each other ?

Schedule a Tutoring Session today!
Call Now: 91729 66488
www.premacademy.com

22. उत्तल लेंस के प्रकरण में बिम्ब दूरी (u) के साथ प्रतिबिम्ब दूरी (v) में विचरण को दर्शाने वाली नीचे दी गयी प्रेक्षण तालिका का विश्लेषण कीजिए और परिकलन किए बिना ही निम्नलिखित प्रश्नों के उत्तर दीजिए : 5

क्रम संख्या	बिम्ब दूरी u (cm)	प्रतिबिम्ब दूरी v (cm)
1	– 90	+ 18
2	– 60	+ 20
3	– 30	+ 30
4	– 20	+ 60
5	– 18	+ 90
6	– 10	+ 100

(a) उत्तल लेंस की फोकस दूरी क्या है ? अपने उत्तर के पक्ष में कारण दीजिए।

(b) उस प्रेक्षण की क्रम संख्या लिखिए जो सही नहीं है। यह निष्कर्ष आपने किस प्रकार निकाला ?

(c) कोई भी उचित पैमाना लेकर प्रक्षेण संख्या 4 के लिए प्रकाश किरण आरेख खींचिए और आवर्धन का लगभग मान ज्ञात कीजिए।

Schedule a Tutoring Session today!
Call Now: 91729 66488
www.premacademy.com

Analyse the following observation table showing variation of image distance (v) with object distance (u) in case of a convex lens and answer the questions that follow, without doing any calculations :

S. No.	Object distance u (cm)	Image distance v (cm)
1	– 90	+ 18
2	– 60	+ 20
3	– 30	+ 30
4	– 20	+ 60
5	– 18	+ 90
6	– 10	+ 100

(a) What is the focal length of the convex lens ? Give reason in support of your answer.

(b) Write the serial number of that observation which is not correct. How did you arrive at this conclusion ?

(c) Take an appropriate scale to draw ray diagram for the observation at S. No. 4 and find the approximate value of magnification.

Schedule a Tutoring Session today!
Call Now: 91729 66488
www.premacademy.com

23. (a) प्रकाश किरण आरेखों की रचना करते समय हम ऐसी दो किरणों को चुनते हैं, जिनकी दर्पण से परावर्तन के पश्चात् की दिशा ज्ञात करना सरल होता है। ऐसी दो किरणों की सूची बनाइए और अवतल दर्पण के प्रकरण में परावर्तन के पश्चात् इन किरणों के पथों का उल्लेख कीजिए। इन्हीं दोनों किरणों का उपयोग, अवतल दर्पण के ध्रुव और फोकस के बीच स्थित किसी बिम्ब के प्रतिबिम्ब की स्थिति, प्रकाश किरण आरेख खींचकर ज्ञात करने में कीजिए।

(b) कोई अवतल दर्पण अपने सामने 20 cm दूरी पर स्थित किसी बिम्ब का तीन गुना आवर्धित प्रतिबिम्ब पर्दे पर बनाता है। पर्दा बिम्ब से कितनी दूरी पर है? 5

(a) To construct a ray diagram we use two rays which are so chosen that it is easy to know their directions after reflection from the mirror. List two such rays and state the path of these rays after reflection in case of concave mirrors. Use these two rays and draw ray diagram to locate the image of an object placed between pole and focus of a concave mirror.

(b) A concave mirror produces three times magnified image on a screen. If the object is placed 20 cm in front of the mirror, how far is the screen from the object ?

24. (a) विचलन कोण की व्याख्या किरण आरेख खींचकर कीजिए।

(b) किसी कांच के प्रिज़्म से गुजरने पर आपतित श्वेत प्रकाश के अवयवी वर्ण स्पेक्ट्रम के रूप में विभक्त क्यों हो जाते हैं, व्याख्या कीजिए?

(c) इन्द्रधनुष का बनना नामांकित किरण आरेख खींचकर दर्शाइए। 5

Schedule a Tutoring Session today!
Call Now: 91729 66488
www.premacademy.com

(a) Draw a ray diagram to explain the term angle of deviation.

(b) Why do the component colours of incident white light split into a spectrum while passing through a glass prism, explain.

(c) Draw a labelled ray diagram to show the formation of a rainbow.

भाग–ब

SECTION-B

25. आपके पास चार परखनलियों, A, B, C और D में क्रमशः सोडियम कार्बोनेट, सोडियम क्लोराइड, चूने का पानी और नीले लिटमस का विलयन भरे हैं। इनमें से किस / किन परखनलियों के पदार्थ का उपयोग ऐसीटिक / एथेनॉइक अम्ल के सही परीक्षण के लिए करना उपयुक्त होगा ? 1

(a) केवल A

(b) A और B

(c) B और C

(d) A और D

You have four test tubes, A, B, C and D containing sodium carbonate, sodium chloride, lime water and blue litmus solutions respectively. Out of these the material of which test tube / test tubes would be suitable for the correct test of acetic / ethanoic acid ?

(a) only A

(b) A and B

(c) B and C

(d) A and D

Schedule a Tutoring Session today!
Call Now: 91729 66488
www.premacademy.com

26. प्रयोगशाला में साबुनीकरण की अभिक्रिया को दर्शाने / निदर्शित करने के लिए तेल और क्षार का नीचे दिया गया कौन सा संयोजन सबसे अधिक उपयुक्त रहेगा ? 1

(a) सरसों का तेल और कैल्सियम हाइड्रॉक्साइड

(b) एरण्ड का तेल और कैल्सियम हाइड्रॉक्साइड

(c) तारपीन का तेल और सोडियम हाइड्रॉक्साइड

(d) सरसों का तेल और सोडियम हाइड्रॉक्साइड

For demonstrating the preparation of soap in the laboratory which of the following combinations of an oil and a base would be most suitable ?

(a) Mustard oil and calcium hydroxide

(b) Castor oil and calcium hydroxide

(c) Turpentine oil and sodium hydroxide

(d) Mustard oil and sodium hydroxide

27. किसी छात्र ने चार परखनलियाँ P, Q, R और S लीं और प्रत्येक में लगभग 8 mL आसुत जल भरा। तत्पश्चात् उसने परखनली P में Na_2SO_4, Q में K_2SO_4, R में $CaSO_4$, S में $MgSO_4$ की समान मात्राएँ घोलीं। प्रत्येक परखनली में साबुन के विलयन की समान मात्रा मिलाकर और उसे भली-प्रकार विलोडित करने पर उसे जिन परखनलियों में पर्याप्त मात्रा में झाग प्राप्त होंगे, वह परखनलियाँ हैं : 1

(a) P और Q

(b) P और R

(c) P, Q और S

(d) Q, R और S

Schedule a Tutoring Session today!
Call Now: 91729 66488
www.premacademy.com

A student took four test tubes P, Q, R and S and filled about 8 mL of distilled water in each. After that he dissolved an equal amount of Na_2SO_4 in P, K_2SO_4 in Q, $CaSO_4$ in R and $MgSO_4$ in S. On adding an equal amount of soap solution and shaking each test tube well, a good amount of lather will be obtained in the test tubes :

(a) P and Q

(b) P and R

(c) P, Q and S

(d) Q, R and S

28. चने के बीज के भ्रूण का प्रेक्षण करते समय किसी छात्र ने नीचे दिए अनुसार भ्रूण के विभिन्न भागों की सूची बनाई :

बीजावरण, बीजाण्डद्वार, बीजपत्र, अन्तःकवच, प्रांकुर, मूलांकुर।

इस सूची को देखकर शिक्षक महोदय ने यह टिप्पणी की, कि इनमें से केवल तीन भाग ही सही हैं। इन तीन सही भागों का चयन कीजिए : 1

(a) बीजपत्र, बीजावरण, प्रांकुर

(b) बीजपत्र, प्रांकुर, मूलांकुर

(c) बीजपत्र, अंतःकवच, मूलांकुर

(d) बीजपत्र, बीजाण्डद्वार, प्रांकुर

Schedule a Tutoring Session today!
Call Now: 91729 66488
www.premacademy.com

A student while observing an embryo of a gram seed listed various parts of the embryo as listed below :

Testa, Micropyle, Cotyledon, Tegmen, Plumule, Radicle. On examining the list the teacher commented that only three parts are correct. Select these three correct parts :

(a) Cotyledon, Testa, Plumule

(b) Cotyledon, Plumule, Radicle

(c) Cotyledon, Tegmen, Radicle

(d) Cotyledon, Micropyle, Plumule

29. निम्नलिखित में से समजात अंगों के समुच्चय को चुनिए : 1

(a) कबूतर और तितली के पंख

(b) चमगादड़ और कबूतर के पंख

(c) गाय, बत्तक और छिपकली के अग्रपाद

(d) तितली और चमगादड़ के पंख

Select the set of homologous organs from the following :

(a) Wings of pigeon and a butterfly

(b) Wings of bat and a pigeon

(c) Forelimbs of cow, a duck and a lizard

(d) Wings of butterfly and a bat

Schedule a Tutoring Session today!
Call Now: 91729 66488
www.premacademy.com

30. तीन छात्रों A, B और C ने किसी दूरस्थ भवन को अवतल दर्पण की सहायता से पर्दे पर फोकसित किया। अवतल दर्पण की फोकस दूरी निर्धारित करने के लिए उन्होंने निम्नलिखित दूरियाँ मापीं :

छात्र A : दर्पण से पर्दे तक की दूरी

छात्र B : भवन से पर्दे तक की दूरी

छात्र C : भवन से दर्पण तक की दूरी

सही फोकस दूरी मापने वाला/वाले छात्र है/हैं : 1

(a) केवल A

(b) केवल B

(c) A और B

(d) B और C

Three students A, B and C focussed a distant building on a screen with the help of a concave mirror. To determine focal length of the concave mirror they measured the distances as given below :

Student A : From mirror to the screen

Student B : From building to the screen

Student C : From building to the mirror

Who measured the focal length correctly :

(a) Only A

(b) Only B

(c) A and B

(d) B and C

Schedule a Tutoring Session today!
Call Now: 91729 66488
www.premacademy.com

31.

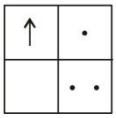

यदि आप उत्तल लेंस द्वारा किसी दूरस्थ बिम्ब, जिसकी आकृति नीचे दी गई है, के प्रतिबिम्ब को पर्दे पर फोकसित करते हैं,

तो पर्दे पर इस बिम्ब के प्रतिबिम्ब की आकृति होगी : 1

(a) 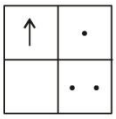 (b) 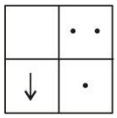 (c) 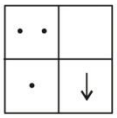 (d) 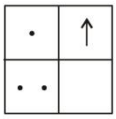

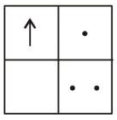

If you focus the image of a distant object, whose shape is given below, on a screen using a convex lens,

the shape of the image of this object on the screen would be :

(a) 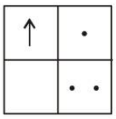 (b) 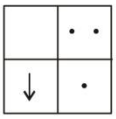 (c) 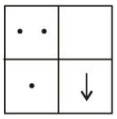 (d) 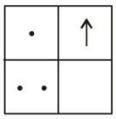

Schedule a Tutoring Session today!
Call Now: 91729 66488
www.premacademy.com

32.

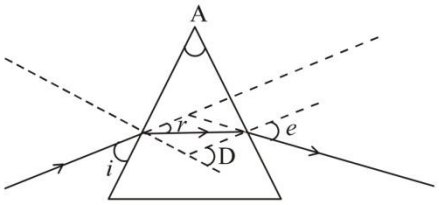

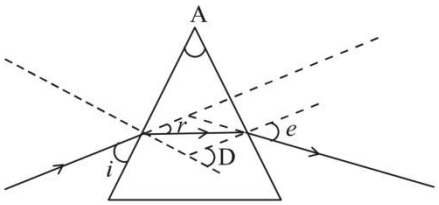

नीचे दिए गए आरेख में सही अंकित कोण है : 1

(a) $\angle$ A और $\angle e$

(b) $\angle i$, $\angle$ A और $\angle$ D

(c) $\angle$ A, $\angle r$ और $\angle e$

(d) $\angle$ A, $\angle r$ और $\angle$ D

In the following diagram the correctly marked angles are :

(a) $\angle$ A and $\angle e$

(b) $\angle i$, $\angle$ A and $\angle$ D

(c) $\angle$ A, $\angle r$ and $\angle e$

(d) $\angle$ A, $\angle r$ and $\angle$ D

Schedule a Tutoring Session today!
Call Now: 91729 66488
www.premacademy.com

33.

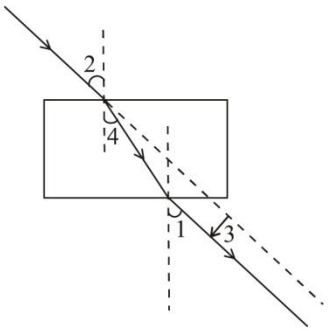

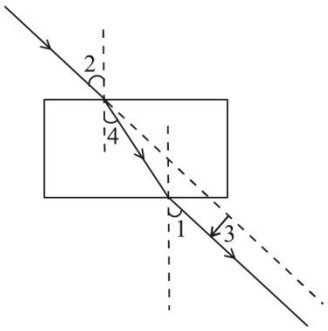

नीचे दिए गए आरेख में आपतन कोण, निर्गत कोण, अपवर्तन कोण तथा पार्श्विक विस्थापन को अंकों 1, 2, 3, और 4 द्वारा सही क्रम में किस प्रकार दर्शाया गया है ? 1

(a) 2, 4, 1, 3

(b) 2, 1, 4, 3

(c) 1, 2, 4, 3

(d) 2, 1, 3, 4

The correct sequencing of angle of incidence, angle of emergence, angle of refraction and lateral displacement shown in the following diagram by digits 1, 2, 3 and 4 is :

(a) 2, 4, 1, 3

(b) 2, 1, 4, 3

(c) 1, 2, 4, 3

(d) 2, 1, 3, 4

Schedule a Tutoring Session today!
Call Now: 91729 66488
www.premacademy.com

34. जब आप किसी परखनली में सोडियम हाइड्रोजन कार्बोनेट का पाउडर लेकर उसमें ऐसीटिक अम्ल डालते हैं, तो तुरन्त ही तीव्र बुदबुदाहट के साथ कोई गैस निकलती है। इस गैस का नाम लिखिए और उस परीक्षण का वर्णन कीजिए जो इस गैस की पहचान की पुष्टि करता है। 2

A gas is liberated immediately with a brisk effervescence, when you add acetic acid to sodium hydrogen carbonate powder in a test tube. Name the gas and describe the test that confirms the identity of the gas.

35. उस अलैंगिक जनन के प्रकार का नाम लिखिए जिसमें एक जनक कोशिका से दो संतति कोशिकाओं का निर्माण होता है और जनक कोशिका का अस्तित्व समाप्त हो जाता है। उस प्रथम चरण का उल्लेख कीजिए जिससे इस प्रकार के जनन का आरम्भ होता है। इस जनन के पहले दो चरणों के आरेख खींचिए। 2

Name the type of asexual reproduction in which two individuals are formed from a single parent and the parental identity is lost. Write the first step from where such a type of reproduction begins. Draw first two stages of this reproduction.

36. कोई छात्र 10 cm फोकस दूरी का उत्तल लेंस लेकर मोमबत्ती की ज्वाला को लेंस से लगभग 60 cm दूरी पर रखता है और ज्वाला के प्रतिबिम्ब को पर्दे पर फोकसित करता है। इसके पश्चात् वह ज्वाला को धीरे-धीरे लेंस की ओर सरकाता जाता है और हर बार प्रतिबिम्ब को पर्दे पर फोकसित भी करता है। 2

Schedule a Tutoring Session today!
Call Now: 91729 66488
www.premacademy.com

(a) ज्वाला के प्रतिबिम्ब को फोकसित करने के लिए वह पर्दे को किस ओर सरकाता है– लेंस की ओर अथवा लेंस से दूर ?

(b) प्रतिबिम्ब के साइज़ में क्या परिवर्तन होता है ?

(c) ज्वाला को लेंस के निकट लाने पर प्रतिबिम्ब की तीव्रता में क्या परिवर्तन होता है ?

(d) लेंस से लगभग कितनी दूरी पर ज्वाला को रखने पर उसका समान साइज़ का उल्टा प्रतिबिम्ब बनाता है ?

A student places a candle flame at a distance of about 60 cm from a convex lens of focal length 10 cm and focuses the image of the flame on a screen. After that he gradually moves the flame towards the lens and each time focuses the image on the screen.

(a) In which direction-toward or away from the lens, does he move the screen to focus the image ?

(b) How does the size of the image change ?

(c) How does the intensity of the image change as the flame moves towards the lens ?

(d) Approximately for what distance between the flame and the lens, the image formed on the screen is inverted and of the same size ?

Schedule a Tutoring Session today!
Call Now: 91729 66488
www.premacademy.com